TEMA 1: NOMBOR DAN OPERASI
OPERASI ASAS

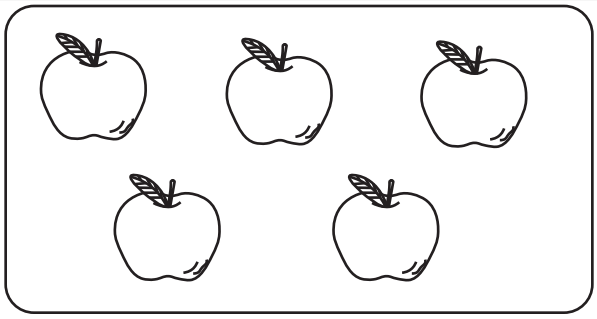

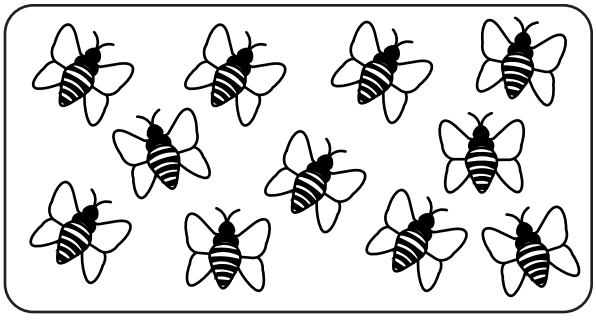

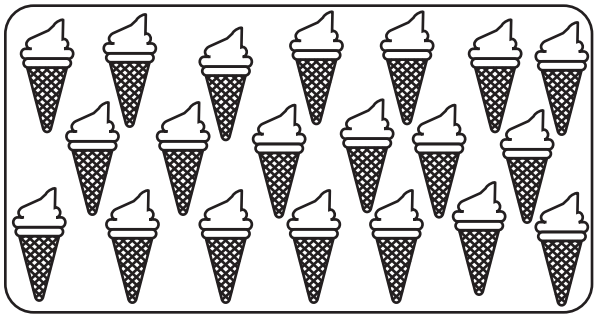

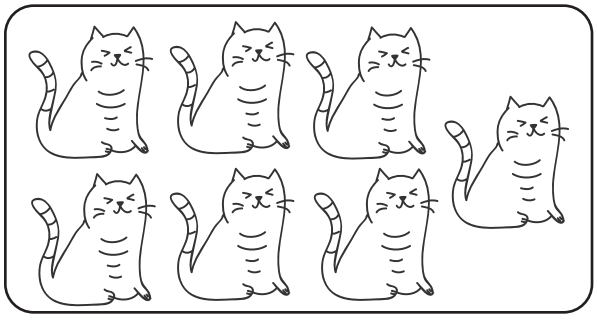

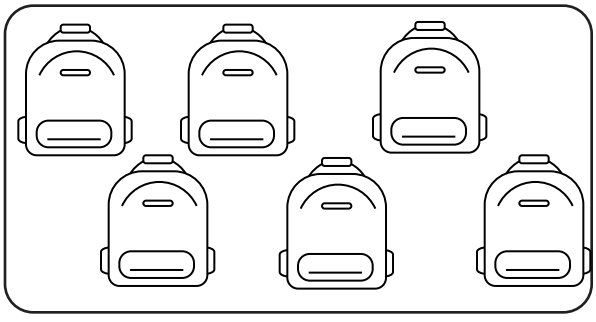

A. Kira dan padankan dengan jumlah yang betul.

- 11
- 6
- 20
- 5
- 7

Copyright by EFEL EDUPOINT. Only can be shared via link from sistemguruonline.com or tcerfiles.com

B. Kira dan nyatakan bilangan

617 - 12	727 - 10
111 - 56	234 - 156
541 - 3	900 - 71

Copyright by EFEL EDUPOINT. Only can be shared via link from sistemguruonline.com or tcerfiles.com